6FOT8	FONCTIONNEMENT DES OBJETS TECHNIQUES Identifier les principaux éléments qui constituent l'objet technique. FICHE DE TRAVAIL	académie Toulouse

REPERAGE DES COMPOSANTS:

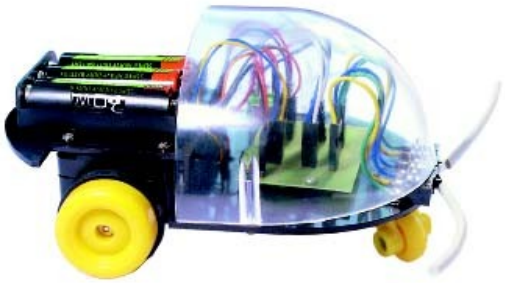

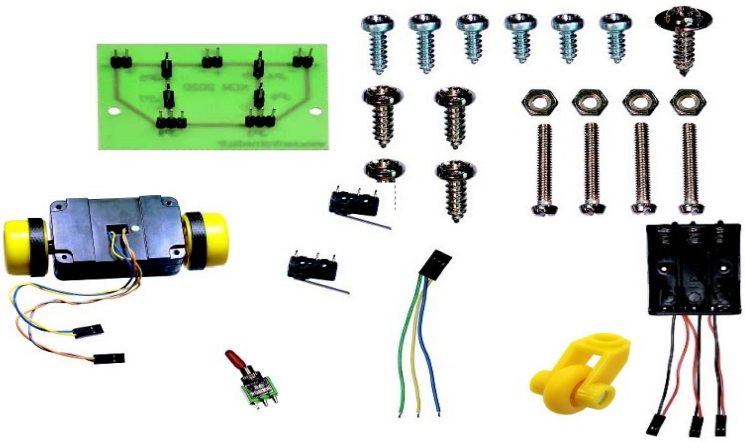

-Ouvrir le fichier **eDrawings** « **ROBOT Moustache.exe** » qui se trouve dans les AIDES du bandeau de gauche.

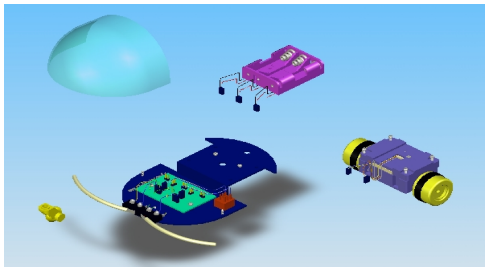

-Grâce au fichier **eDrawings** du robot « moustache », compléter la colonne Repère de la **nomenclature**.

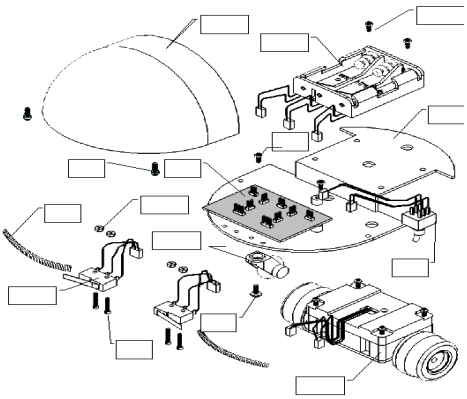

-Compléter les repères sur la **vue éclaté** du robot « moustache ».

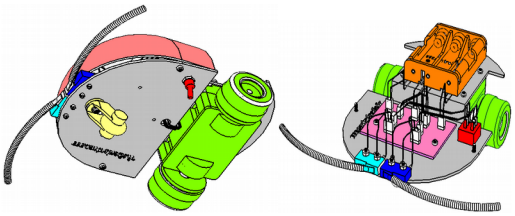

-Coloriez les composants du robot « moustache » sur toutes les vues et sur la nomenclature.

CI 2020	1	Circuit imprimé avec 9 connecteurs mâles
P1	1	Interrupteur à levier
P2	1	Interrupteur à levier
BM	1	Bloc moteur
ROV	1	Roue avant
COQ	1	Coquille transparente
CPL	1	Coupleur de piles câble équipé de trois connecteurs femelles
INT	1	Interrupteur BIPOLAIRE
EMB	1	Embase plastique

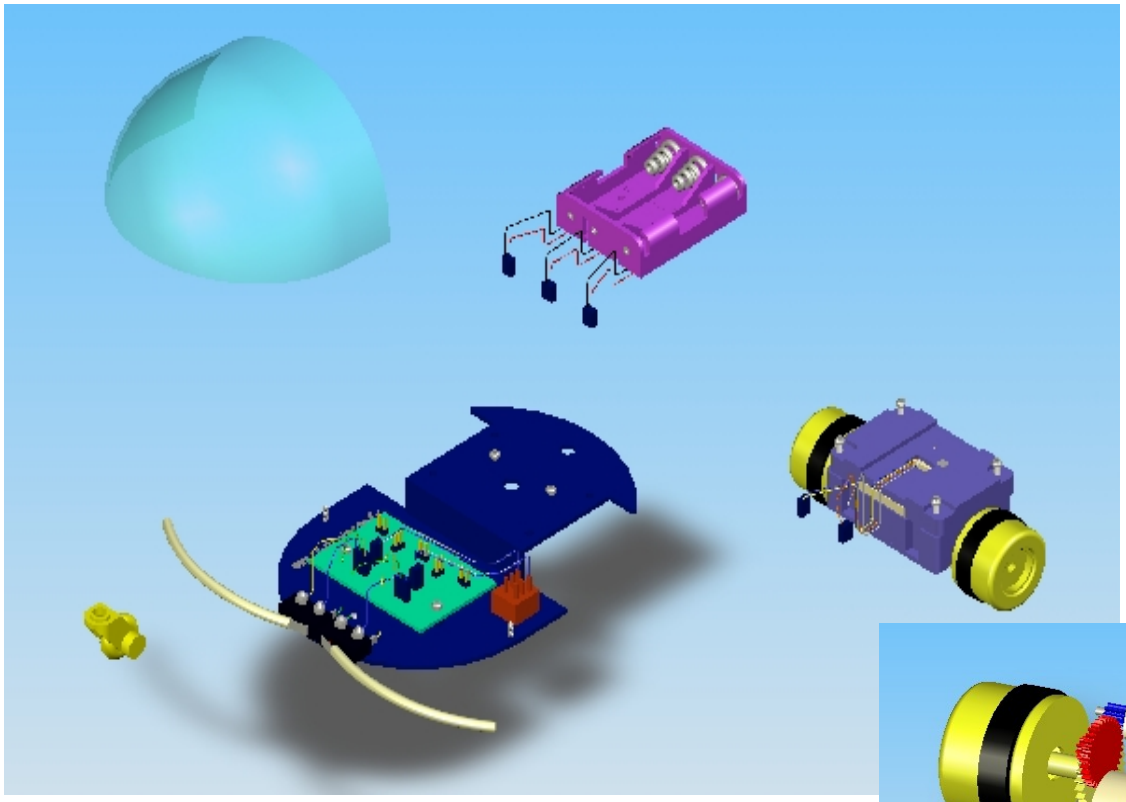

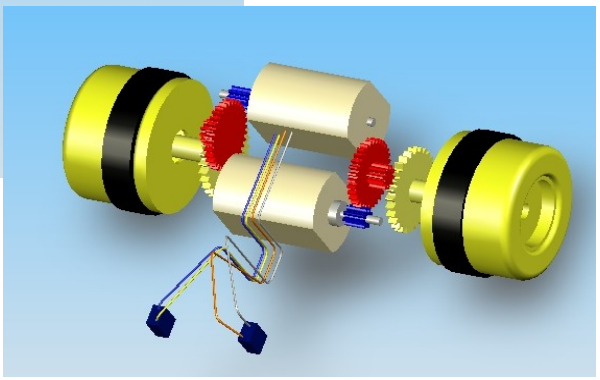

-Reproduire les représentations ci-dessous du logiciel **eDrawings**

Une fois le travail terminé, appelez le professeur.

Aide : pour déplacer un sous ensemble, utiliser le bouton droit de la souris

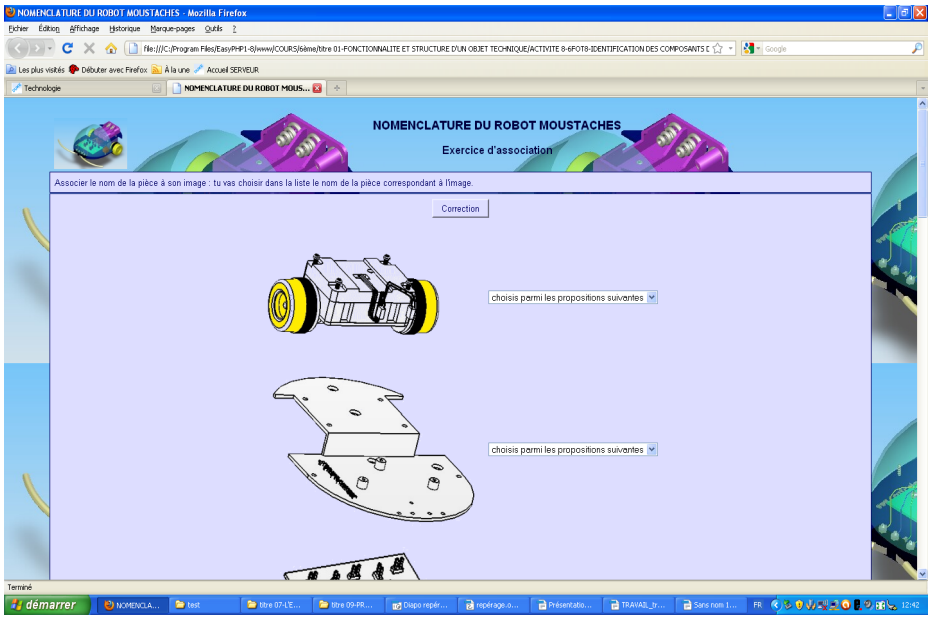

-Faire l'exercice « **Repérage des composants** » qui se trouve dans les AIDES du bandeau de gauche.